Probearbeit: Symmetrien und Winkel

1. a)

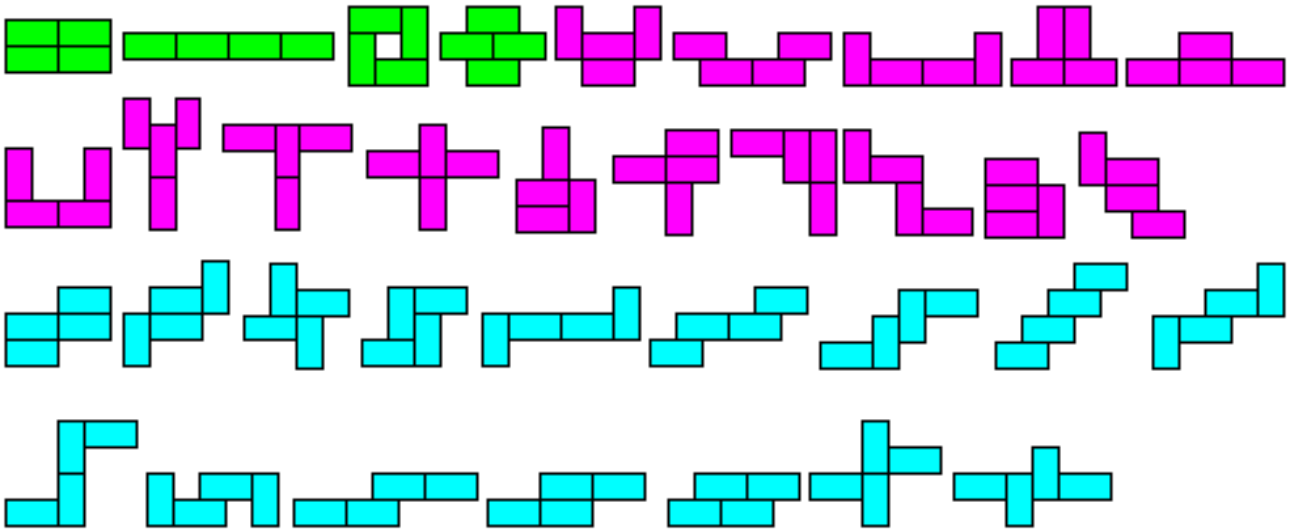

Welche der Figuren sind achsensymmetrisch? Zeichne dort alle Spiegelachsen ein.
   b) Welche der Figuren sind punktsymmetrisch. Markiere sie mit dem Buchstaben „p“

2.

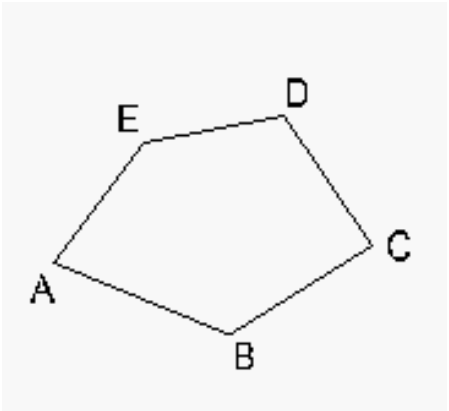

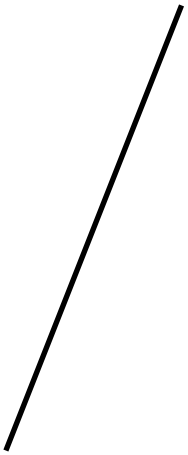

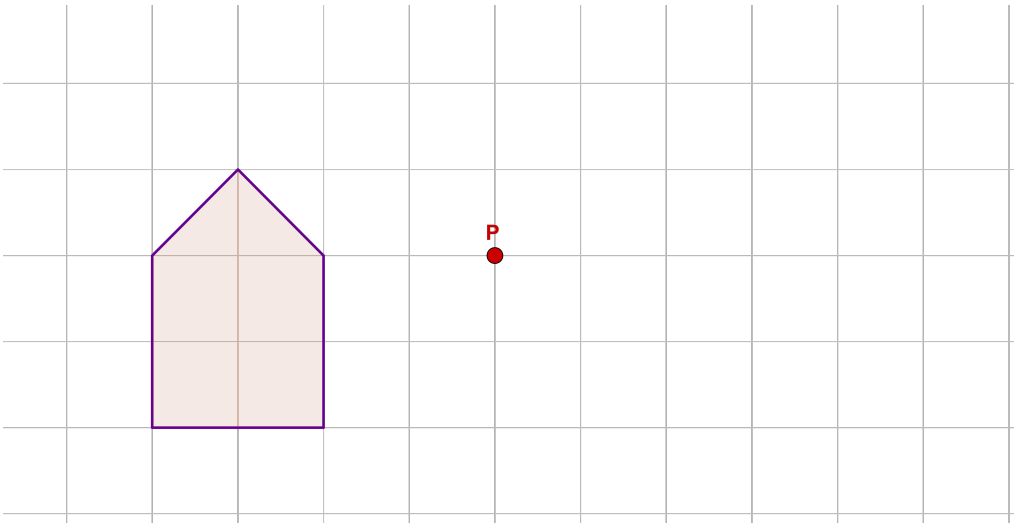

Führe oben eine Achsenspiegelung durch und unten eine Punktspiegelung.

3.

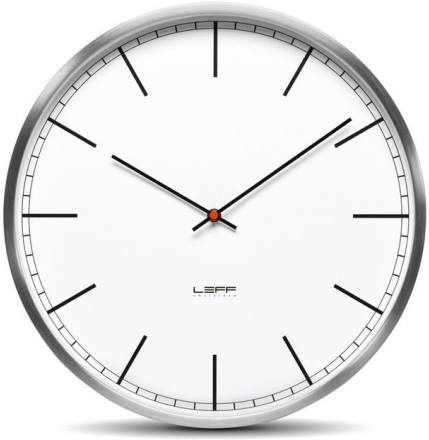

Tim liegt auf seinem Bett rum und Tim ist ziemlich langweilig. Deshalb starrt er im Zimmer umher und erkennt ihm Spiegel seines Schrankes die Uhr. Dort sieht er die abgebildete Uhr. Wie spät ist es tatsächlich?

4.

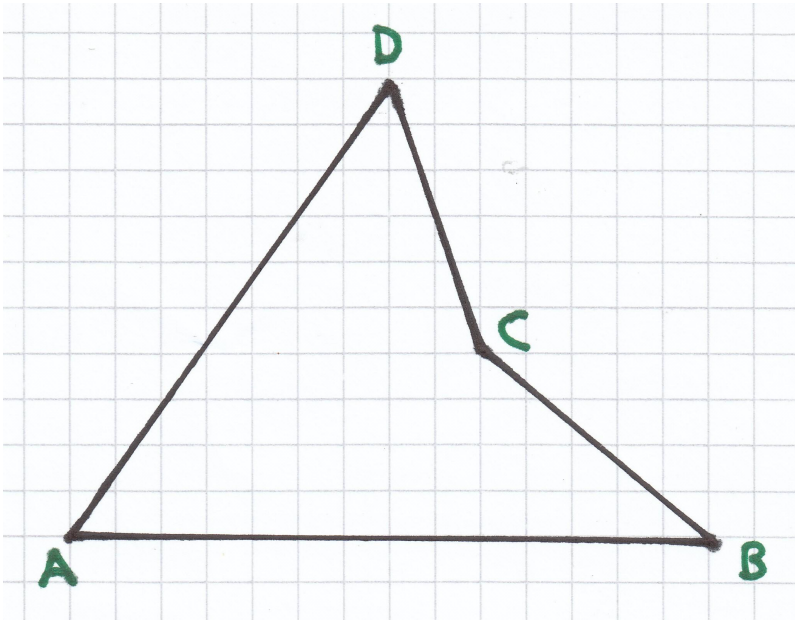

Miss alle Winkel innerhalb der Figur!
Zeichne die Winkelbögen ein.
Und notiere in der Figur wie groß die Winkel sind!

5.

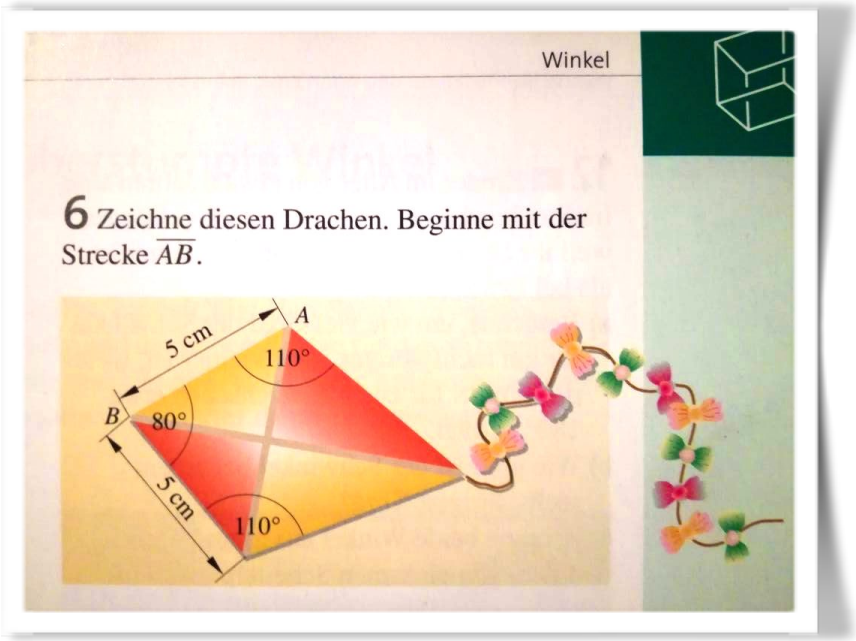

Zeichne folgende Figur in dein Heft: